Раздел «ГЕОГРАФИЯ»

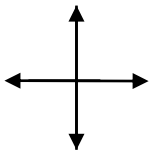

Напиши направления сторон горизонта
(с,ю,з,в,св,сз,юв,юз)

Знаешь ли ты народные приметы ориентирования:

Полярная звезда всегда указывает на ____.
Муравейники сооружаются с __ стороны от ствола дерева.
Мох, лишайники растут на ____ стороне камня или дерева.
Снег у деревьев подтаивает с ___ стороны ствола.
Земляника растет на _____ склоне оврага.
Сосульки на крыше чаще образуются с __ стороны.
Годовые кольца у пеньков шире с __ стороны.

Раздел «ГЕОГРАФИЯ»

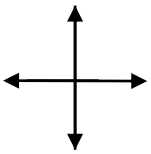

Напиши направления сторон горизонта
(с,ю,з,в,св,сз,юв,юз)

Знаешь ли ты народные приметы ориентирования:

Полярная звезда всегда указывает на ____.
Муравейники сооружаются с __ стороны от ствола дерева.
Мох, лишайники растут на ____ стороне камня или дерева.
Снег у деревьев подтаивает с ___ стороны ствола.
Земляника растет на _____ склоне оврага.
Сосульки на крыше чаще образуются с __ стороны.
Годовые кольца у пеньков шире с __ стороны.

Раздел «ГЕОГРАФИЯ»

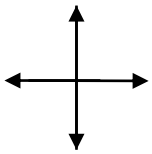

Напиши направления сторон горизонта
(с,ю,з,в,св,сз,юв,юз)

Знаешь ли ты народные приметы ориентирования:

Полярная звезда всегда указывает на ____.
Муравейники сооружаются с __ стороны от ствола дерева.
Мох, лишайники растут на ____ стороне камня или дерева.
Снег у деревьев подтаивает с ___ стороны ствола.
Земляника растет на _____ склоне оврага.
Сосульки на крыше чаще образуются с __ стороны.
Годовые кольца у пеньков шире с __ стороны.

Раздел «ГЕОГРАФИЯ»

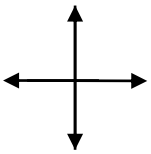

Напиши направления сторон горизонта
(с,ю,з,в,св,сз,юв,юз)

Знаешь ли ты народные приметы ориентирования:

Полярная звезда всегда указывает на ____.
Муравейники сооружаются с __ стороны от ствола дерева.
Мох, лишайники растут на ____ стороне камня или дерева.
Снег у деревьев подтаивает с ___ стороны ствола.
Земляника растет на _____ склоне оврага.
Сосульки на крыше чаще образуются с __ стороны.
Годовые кольца у пеньков шире с __ стороны.

Раздел «ГЕОГРАФИЯ»

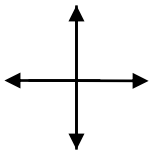

Напиши направления сторон горизонта
(с,ю,з,в,св,сз,юв,юз)

Знаешь ли ты народные приметы ориентирования:

Полярная звезда всегда указывает на ____.
Муравейники сооружаются с __ стороны от ствола дерева.
Мох, лишайники растут на ____ стороне камня или дерева.
Снег у деревьев подтаивает с ___ стороны ствола.
Земляника растет на _____ склоне оврага.
Сосульки на крыше чаще образуются с __ стороны.
Годовые кольца у пеньков шире с __ стороны.

Раздел «ГЕОГРАФИЯ»

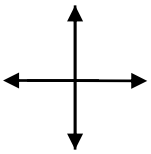

Напиши направления сторон горизонта
(с,ю,з,в,св,сз,юв,юз)

Знаешь ли ты народные приметы ориентирования:

Полярная звезда всегда указывает на ____.
Муравейники сооружаются с __ стороны от ствола дерева.
Мох, лишайники растут на ____ стороне камня или дерева.
Снег у деревьев подтаивает с ___ стороны ствола.
Земляника растет на _____ склоне оврага.
Сосульки на крыше чаще образуются с __ стороны.
Годовые кольца у пеньков шире с __ стороны.